tejo@uny.ac.id

PASAR

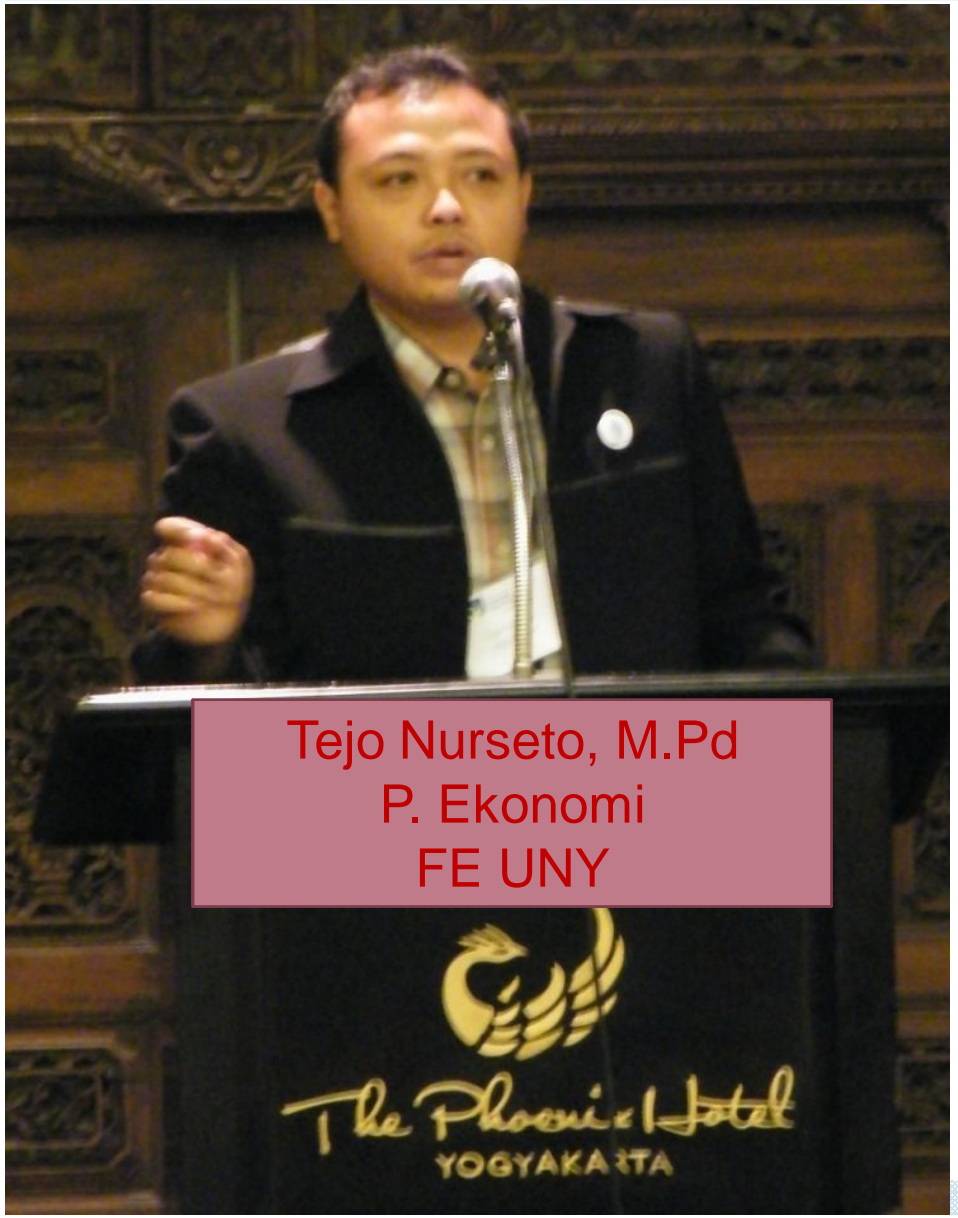

Tejo Nurseto, M.Pd
P. Ekonomi
FE UNY

PASAR KOMPETITIF

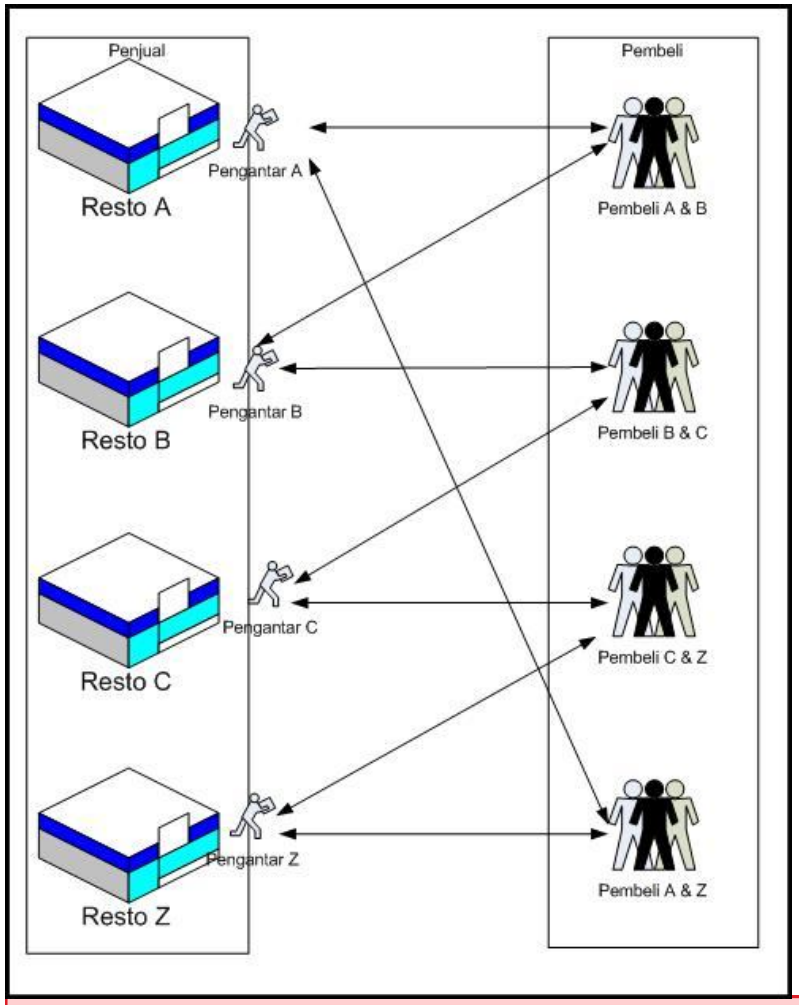

Pasar yang terdiri dari banyak pembeli dan penjual sehingga masing-masing pembeli dan penjual secara individu tidak dapat mempengaruhi harga pasar

Pasar Persaingan sempurna

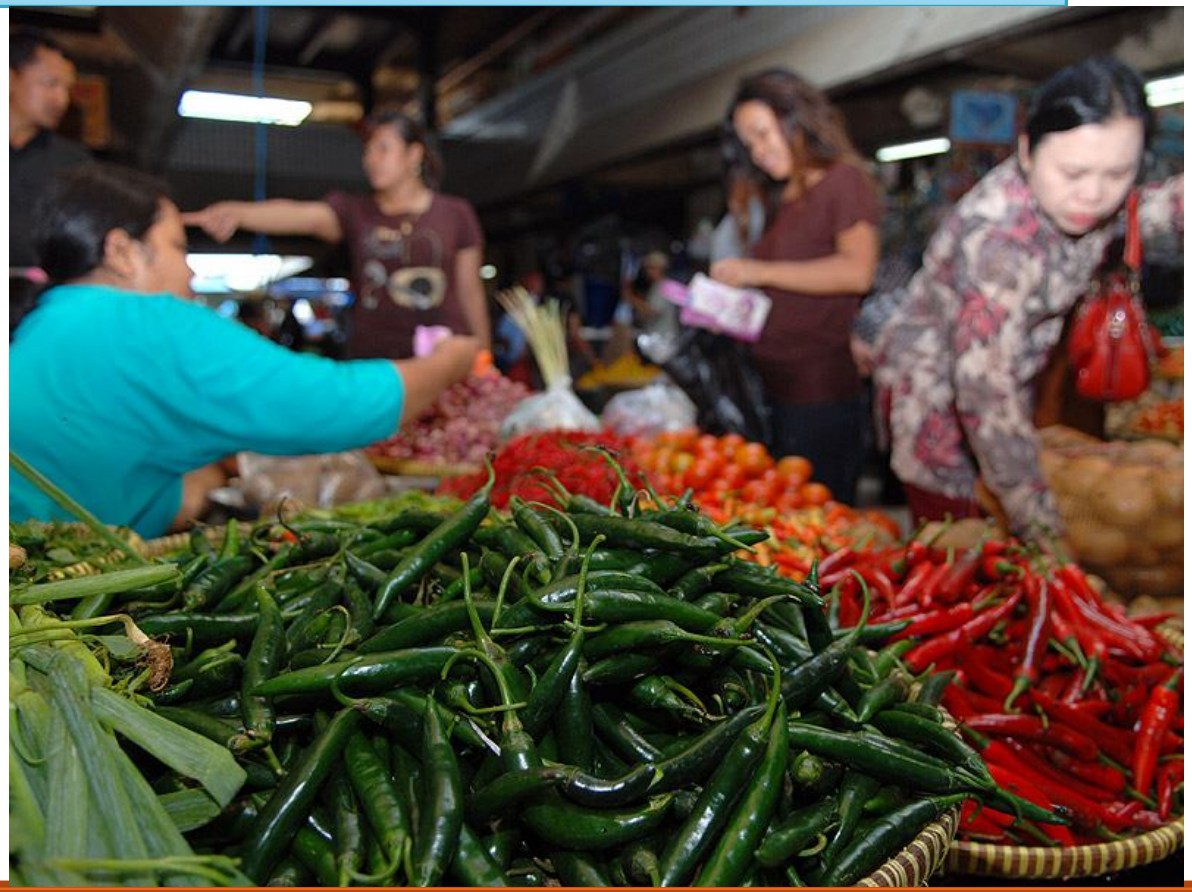

tejo@uny.ac.id

- Barang yang ditawarkan semua sama
- Pembeli dan penjual sangat banyak sehingga masing-masing tidak bisa mempengaruhi harga

Monopoly

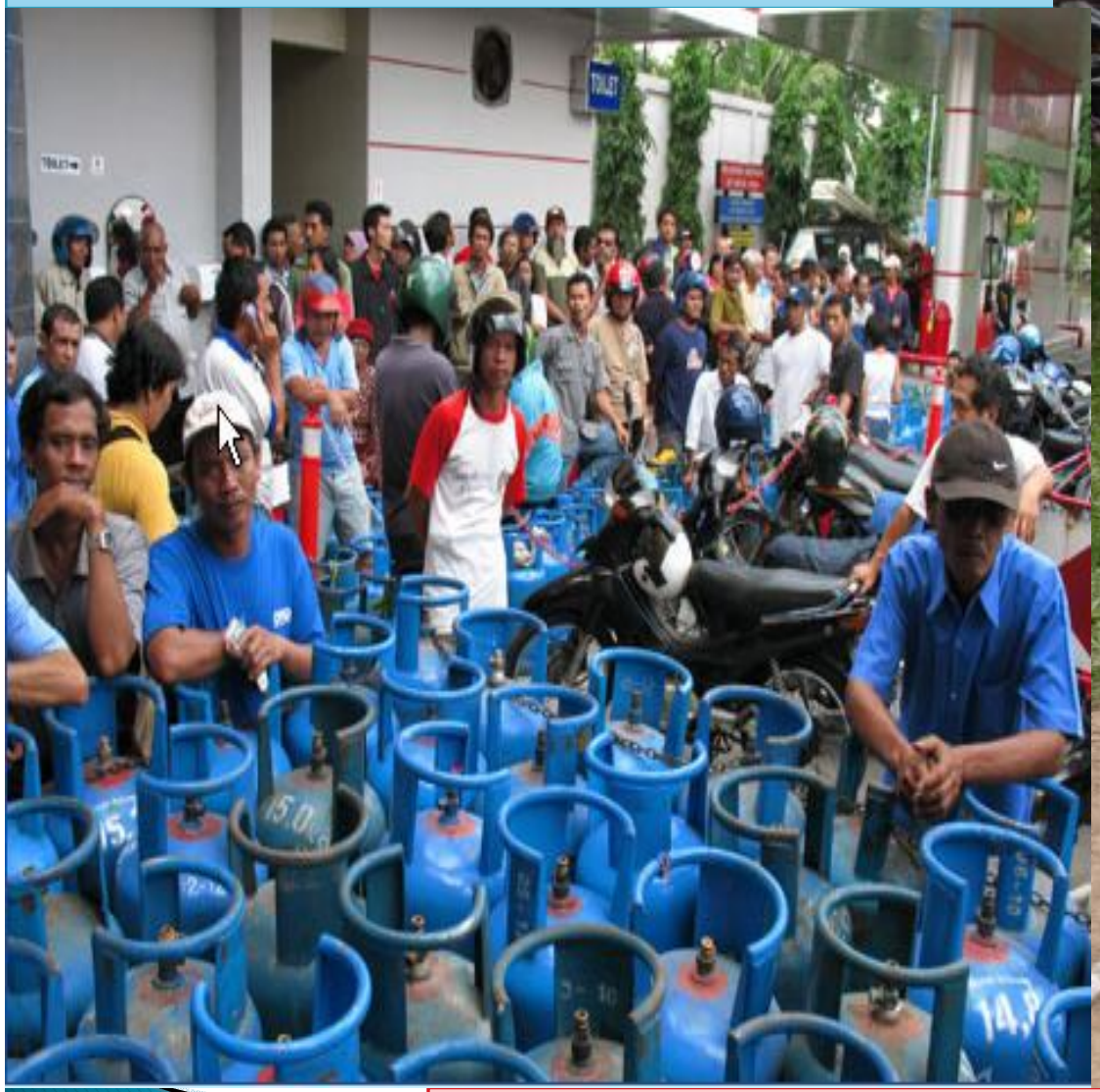

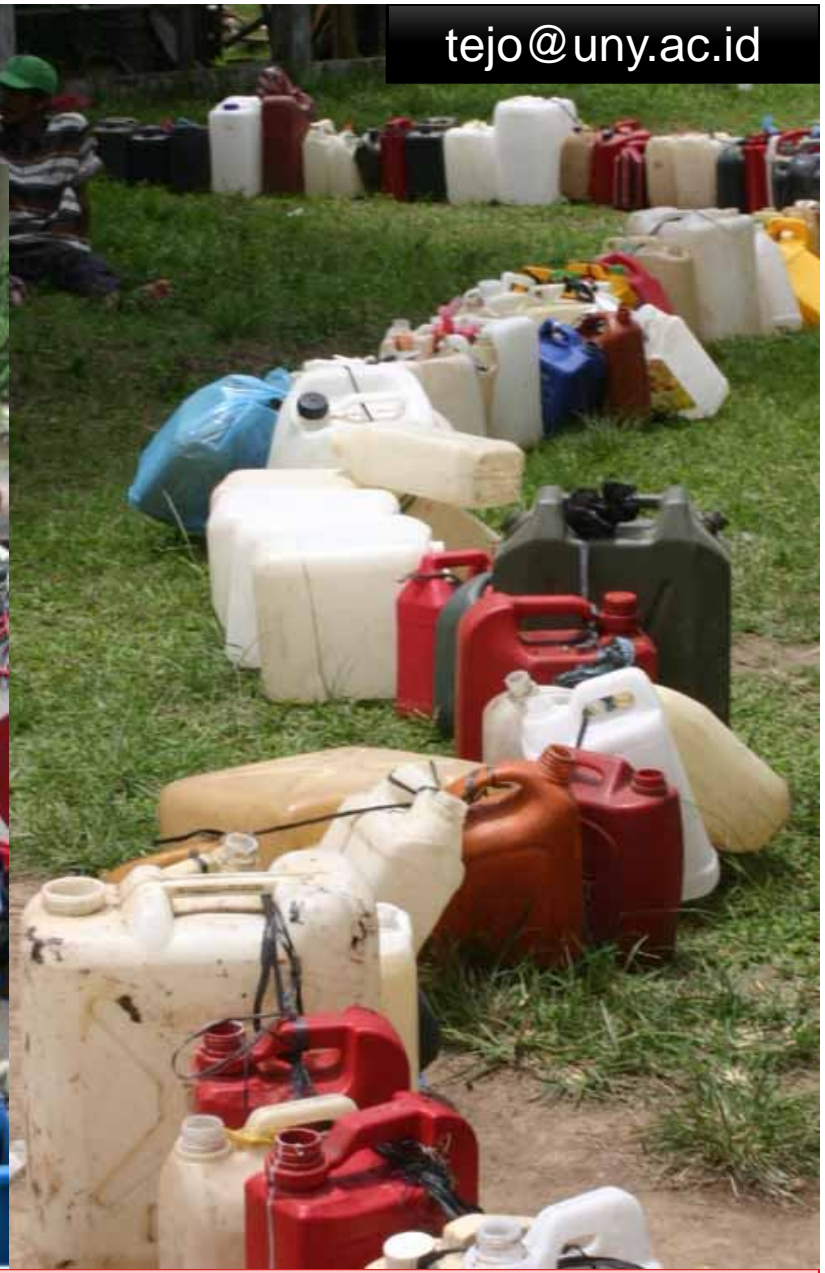

tejo@uny.ac.id

Hanya ada satu penjual dan banyak pembeli

Contoh : Pertamina, PLN, PAM

Oligopoli

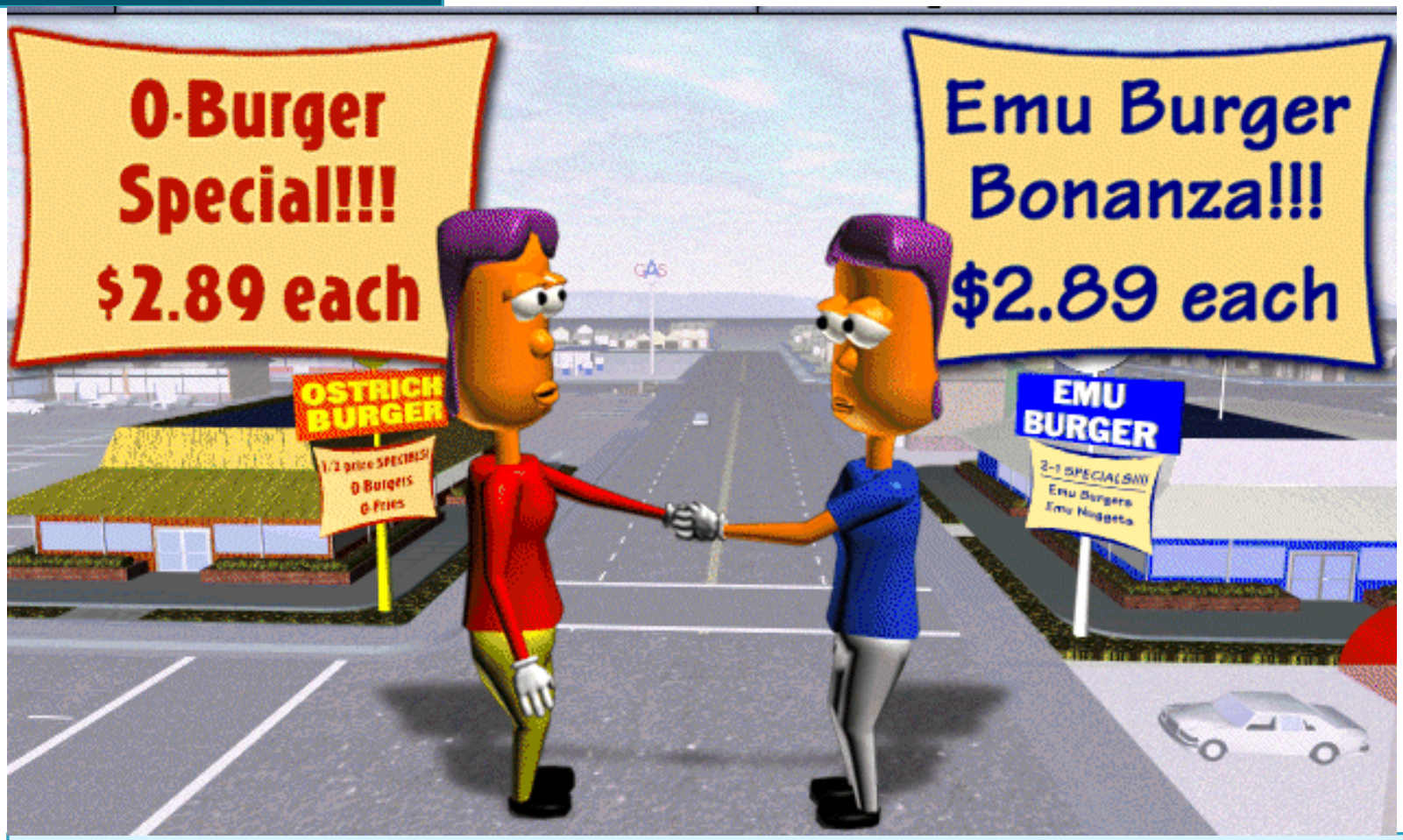

tejo@uny.ac.id

Beberapa penjual dan banyak pembeli

Contoh : Operator Celluer (XL, Simpati, Mentari, Fren, Flexi, Esia.

Barang Normal

tejo@uny.ac.id

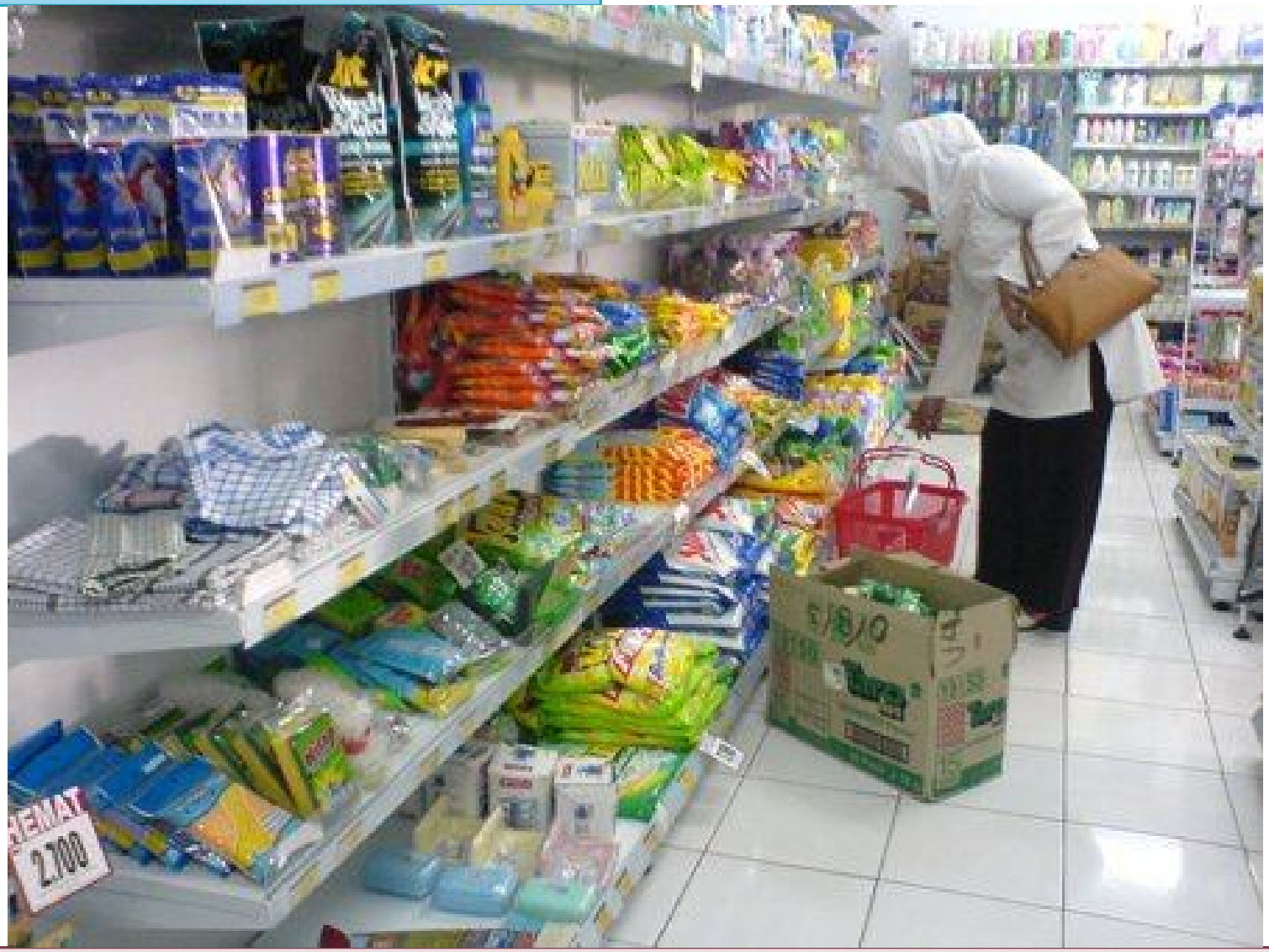

Jika pendapatan naik maka permintaan barang tersebut meningkat

Barang Inferior

tejo@uny.ac.id

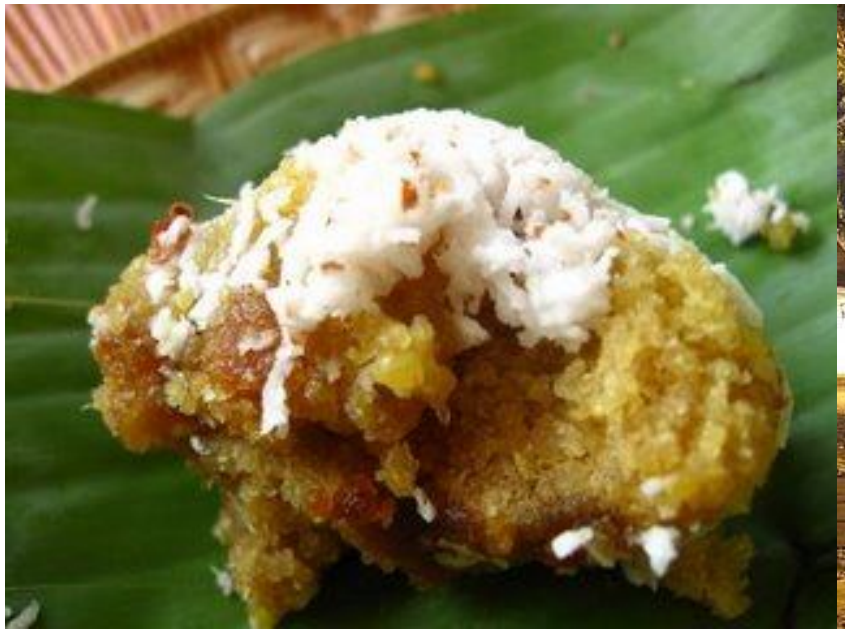

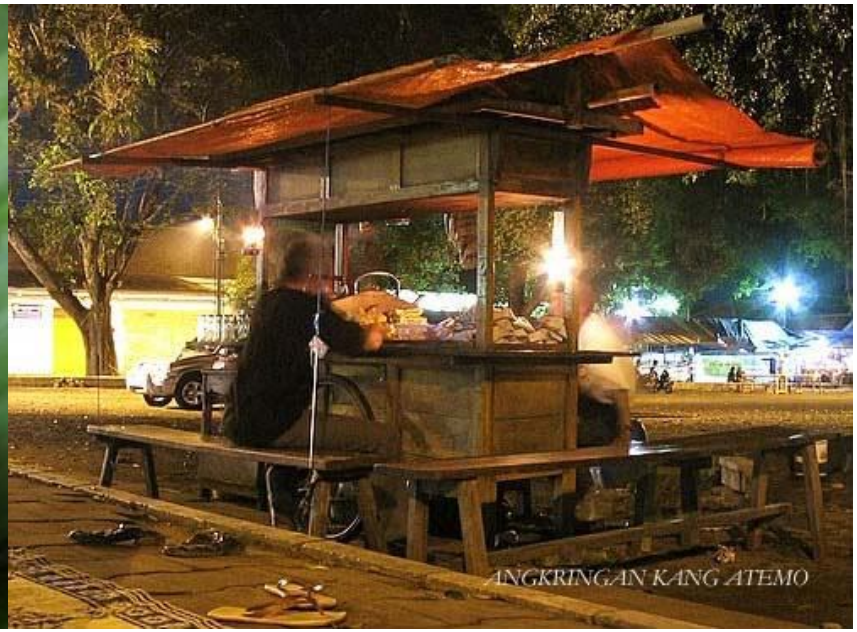

Barang yang jika pendapatan naik justru Permintaan barang tersebut menurunkan

Barang Subtitusi

tejo@uny.ac.id

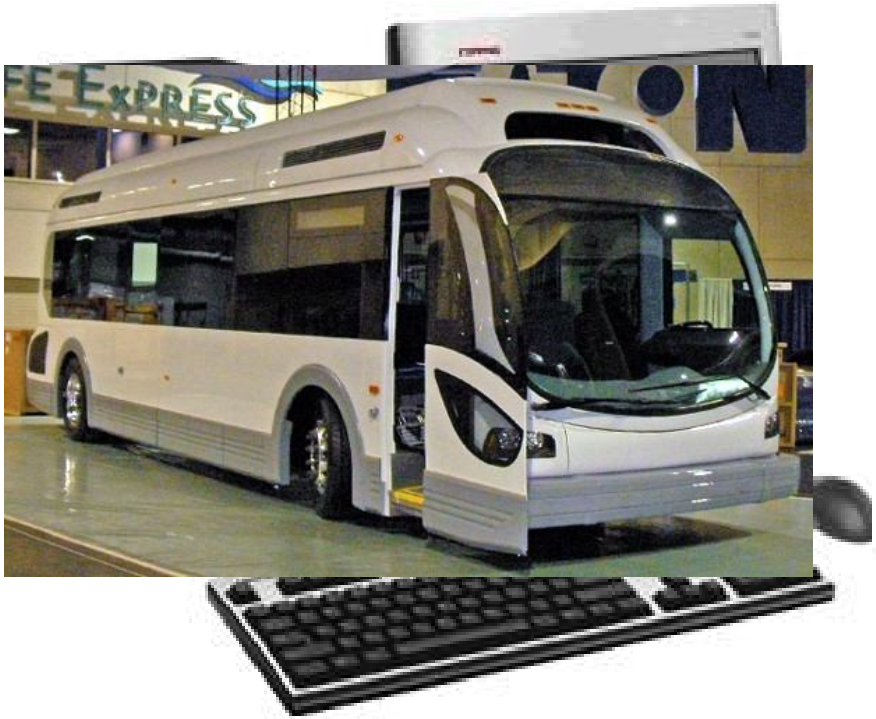

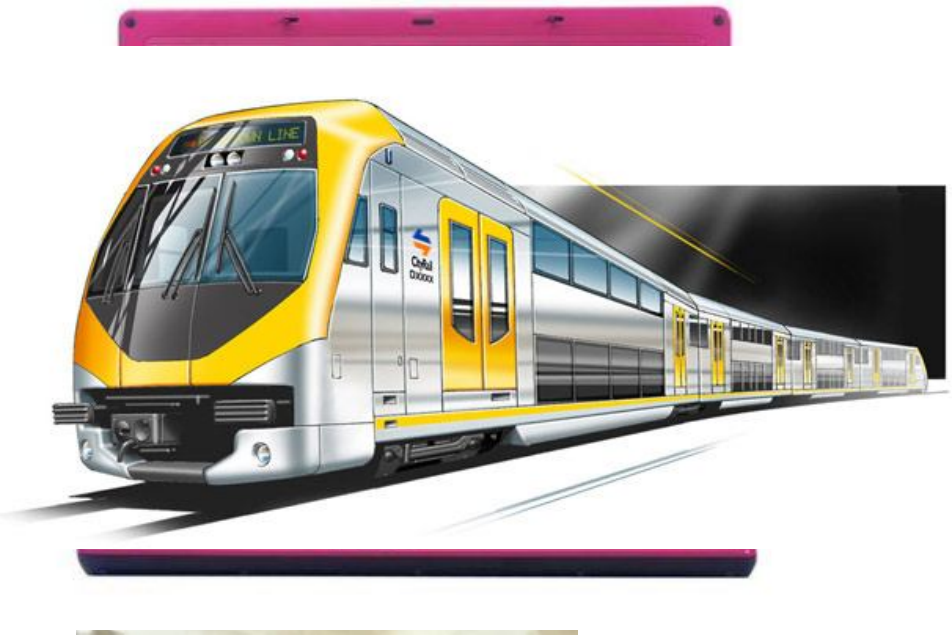

Peningkatan harga barang pertama akan diikuti oleh peningkatan permintaan barang subtitusinya

Barang Komplemen

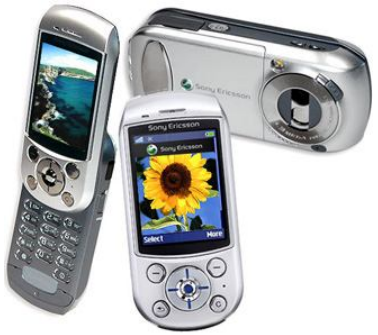

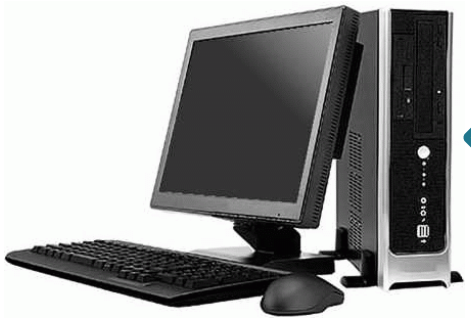

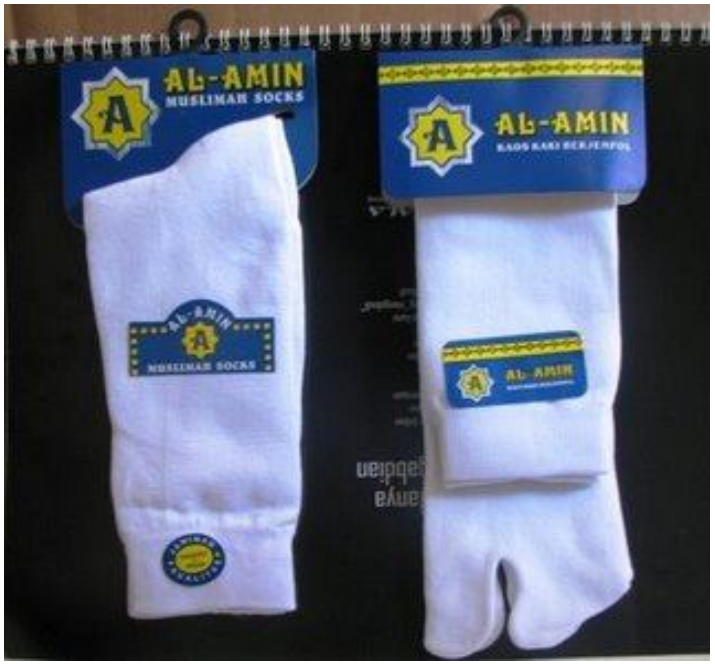

Kenaikan harga barang pertama akan diikuti oleh penurunan permintaan barang komplemennya.

Kurva permintaan

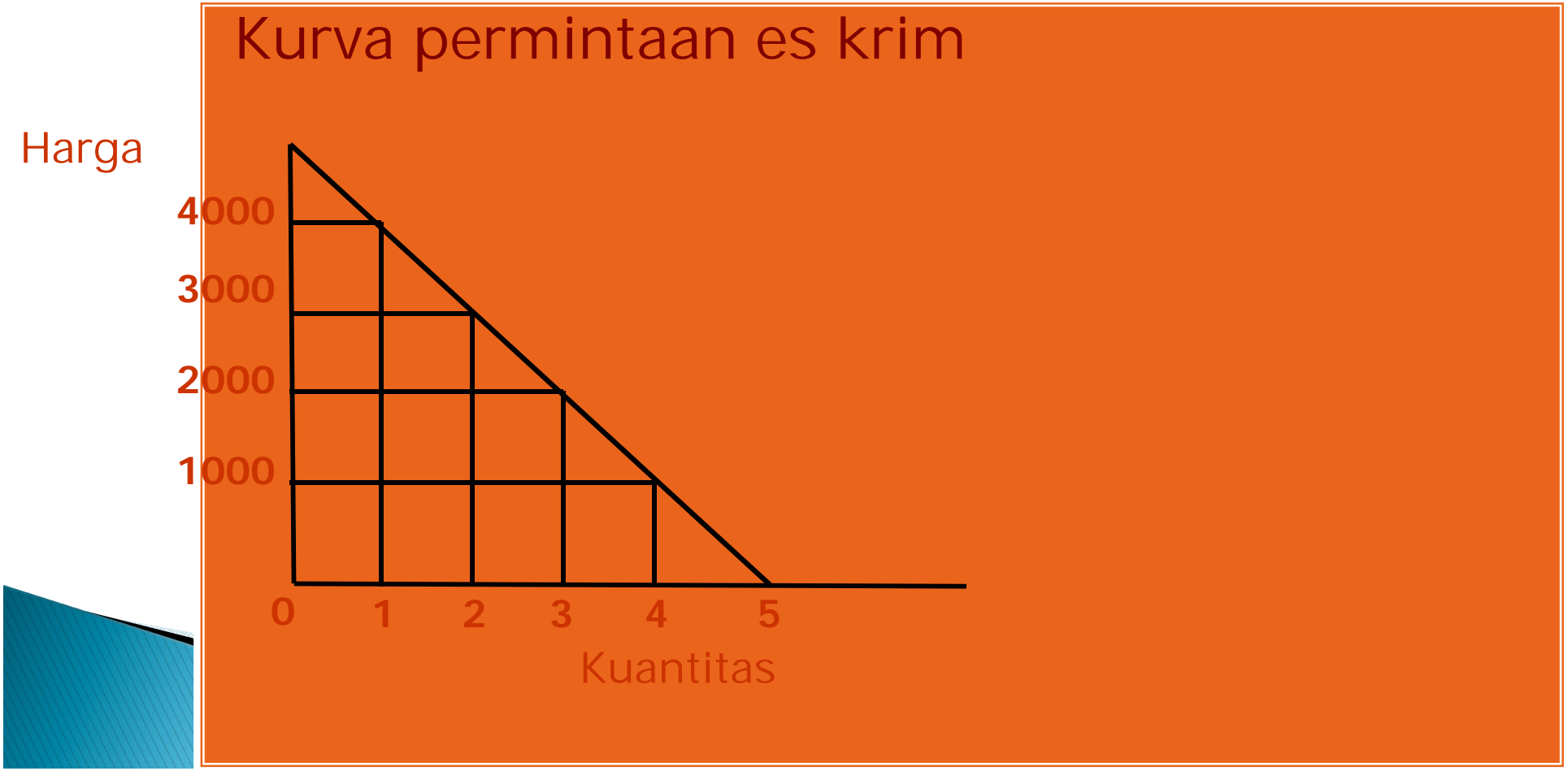

Ekuilibrium

Kurva Penawaran Telor

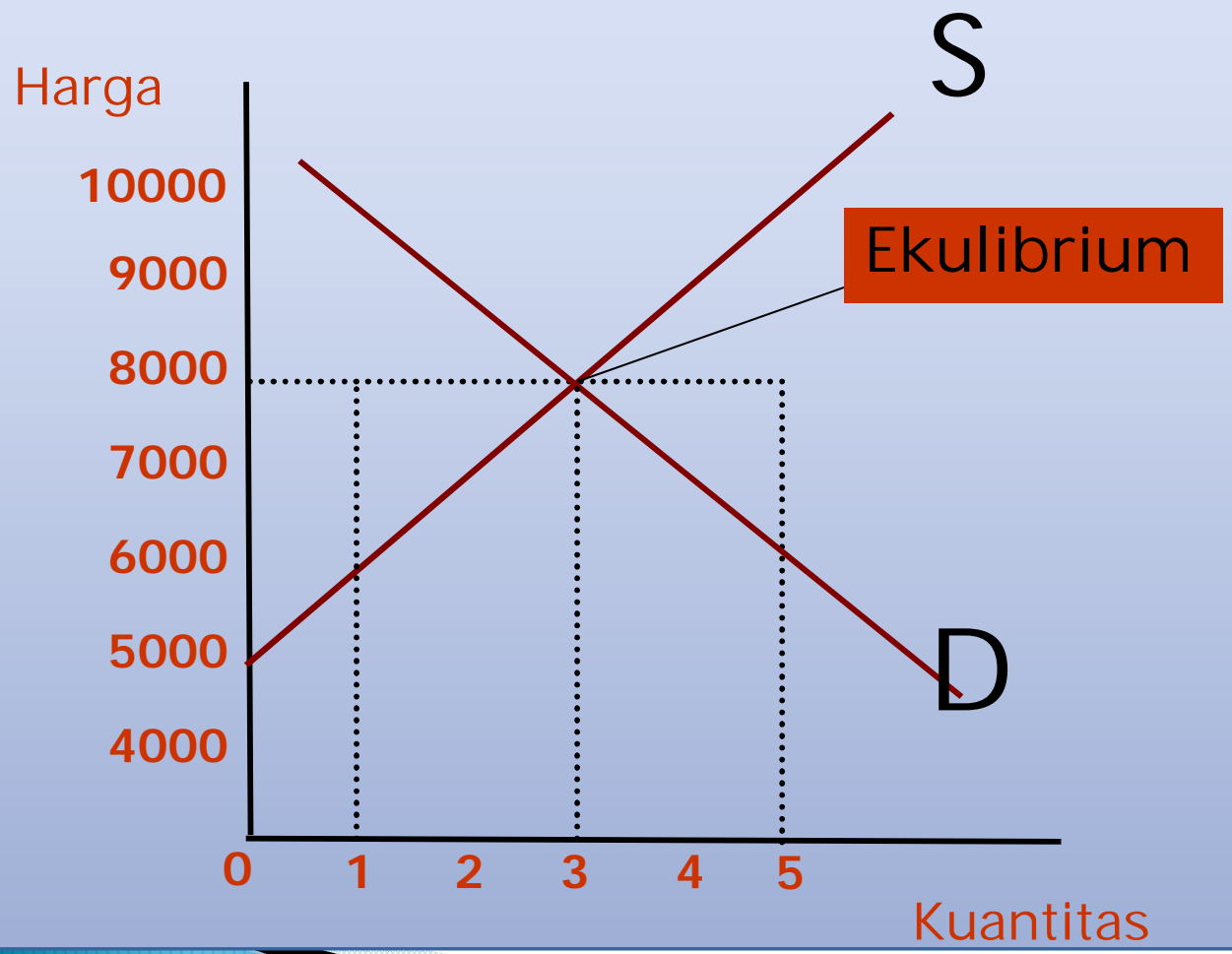

- Harga Ekuilibrium :

  Harga yang menyeimbangkan penawaran dan permintaan

- Surplus :

  Kuantitas yang ditawarkan lebih besar dari permintaan

- Kekurangan

  Kuantitas yang diminta lebih besar daripada penawaran

Surplus Penawaran

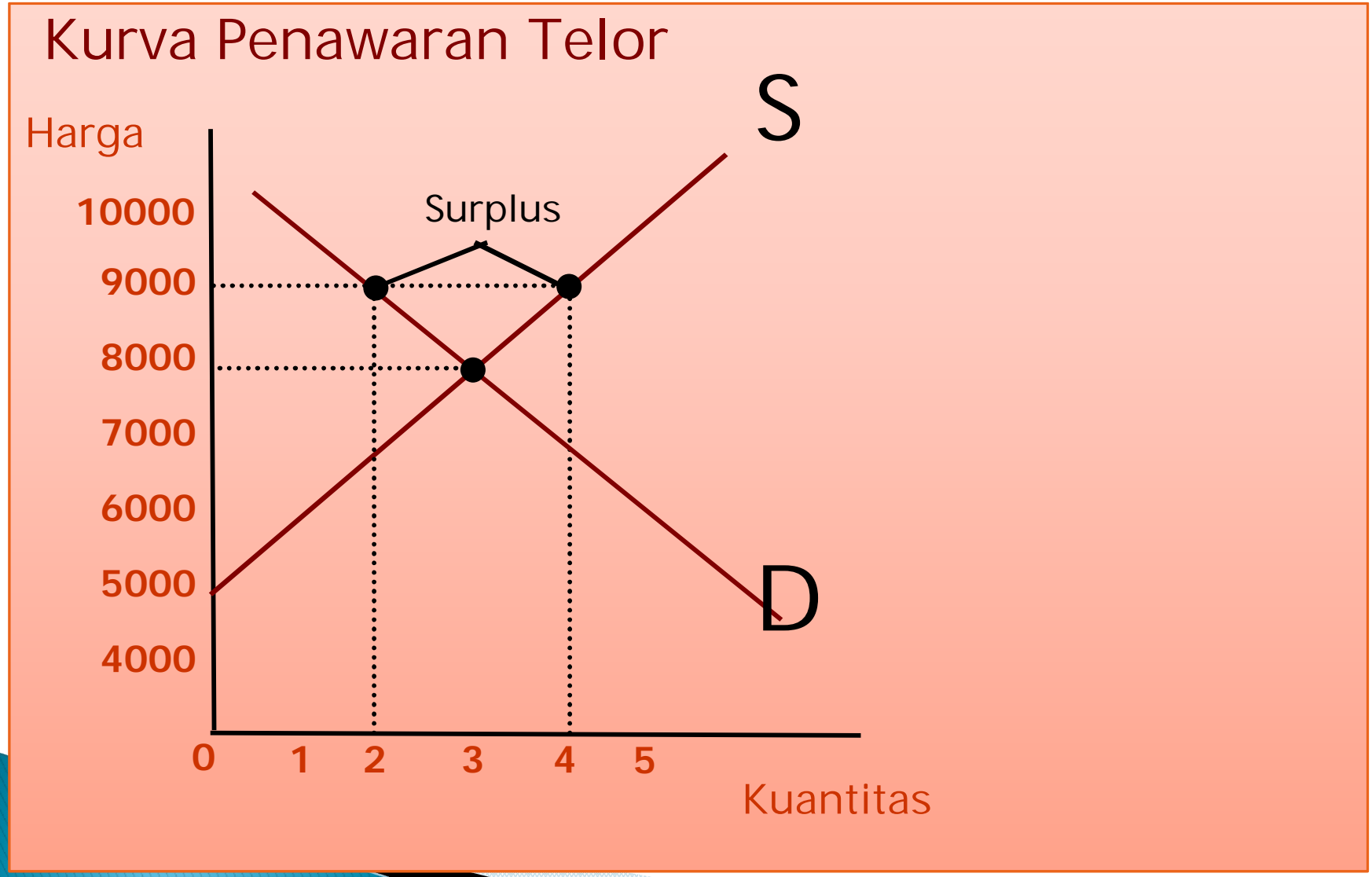

Kekurangan Penawaran

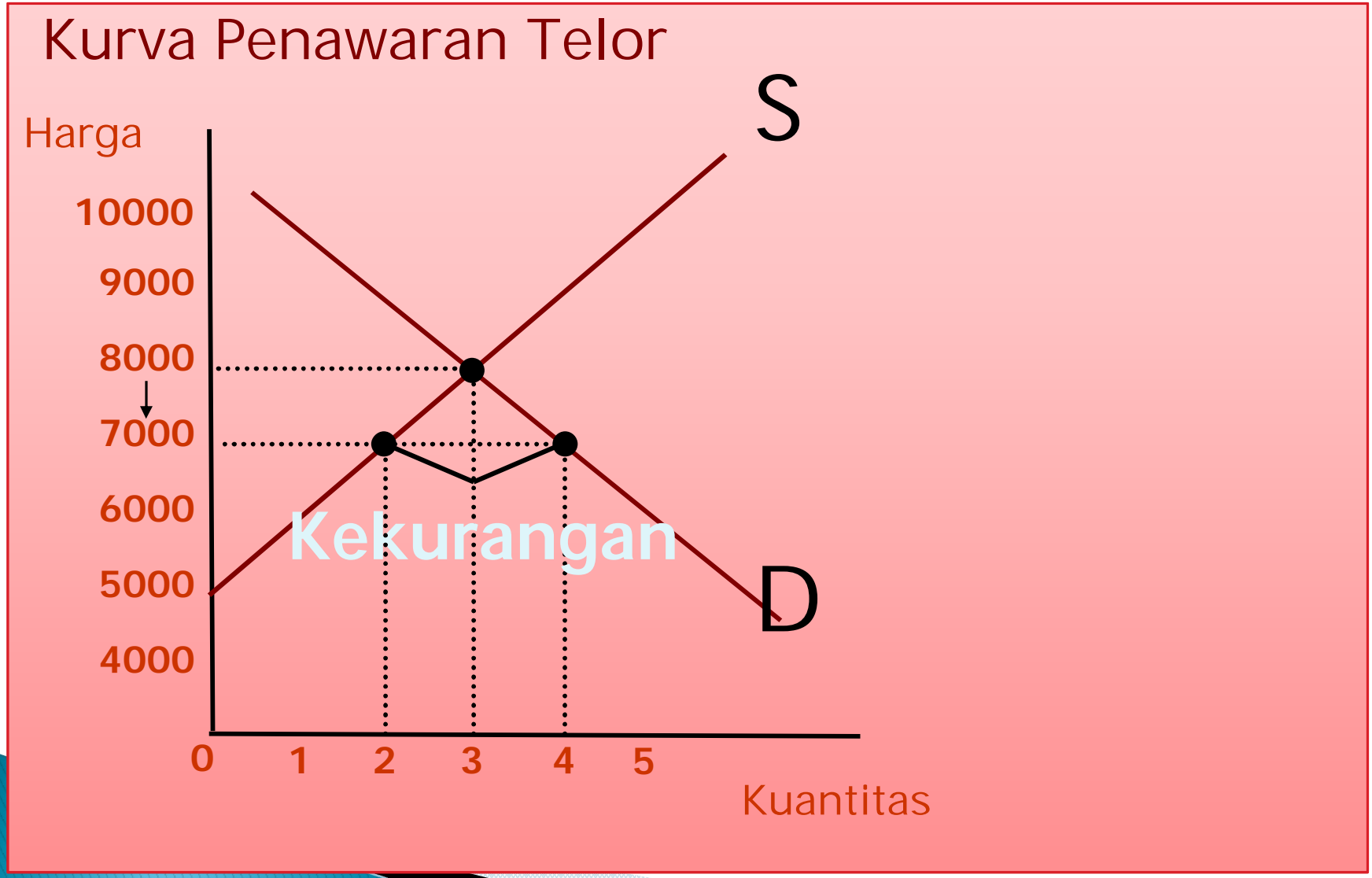

Contoh perubahan permintaan

Pada bulan baik dan udara dingin banyak pasangan memutuskan menikah. Bagaimana peristiwa ini mempengaruhi pasar telor?

Kurva Penawaran Telor

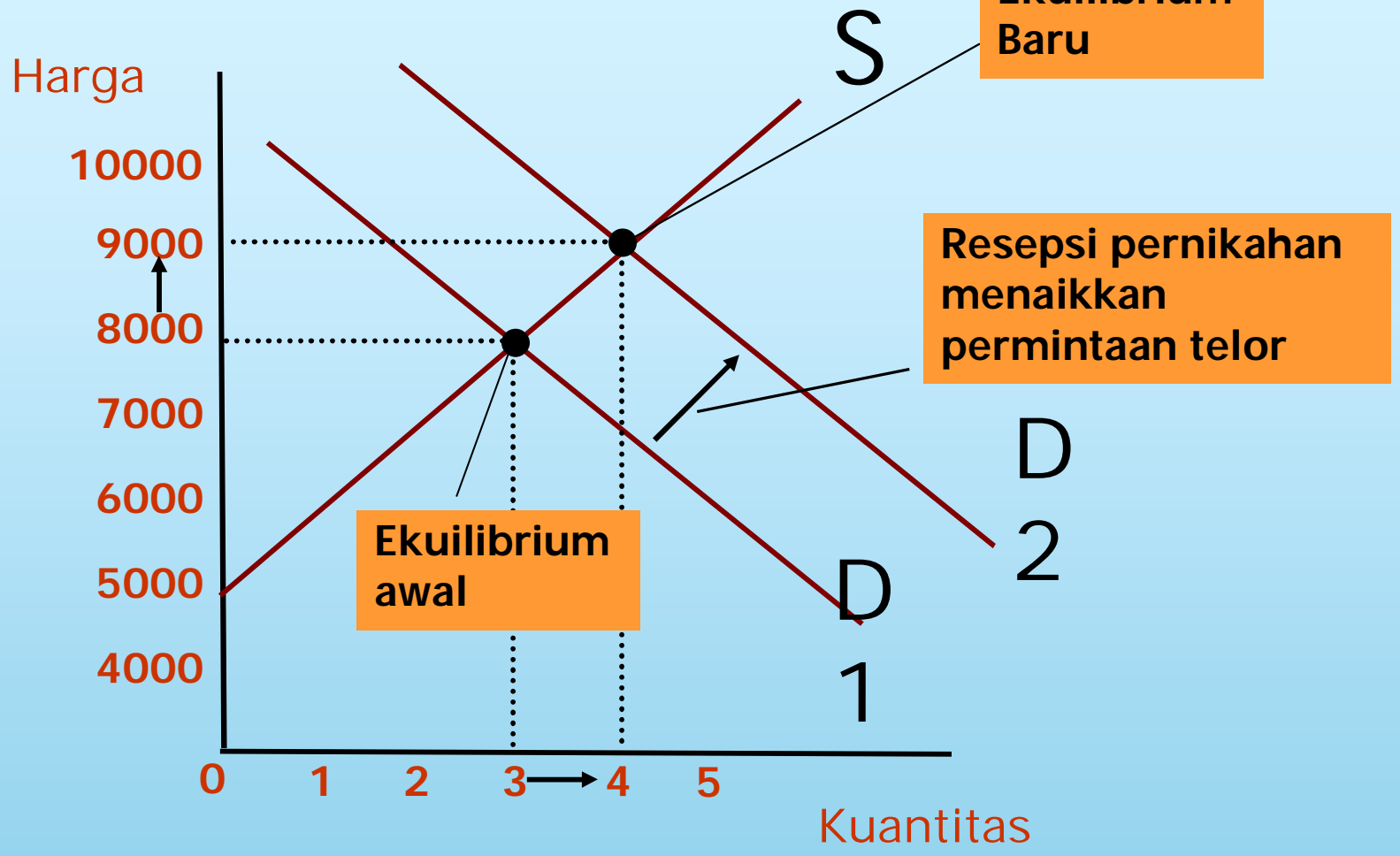

Bulan baik banyak resepsi meningkatkan permintaan telor dengan menggeser kurva ke kanan. Kurva penawaran tetap karena bulan baik tidak mempengaruhi peternak

Bulan baik menaikkan harga telor dan quantitas telor yang terjual

Contoh perubahan permintaan

Gempa bumi menghancurkan sebagian kandang peternak. Bagaimana peristiwa ini mempengaruhi pasar telor?

Kurva Penawaran Telor

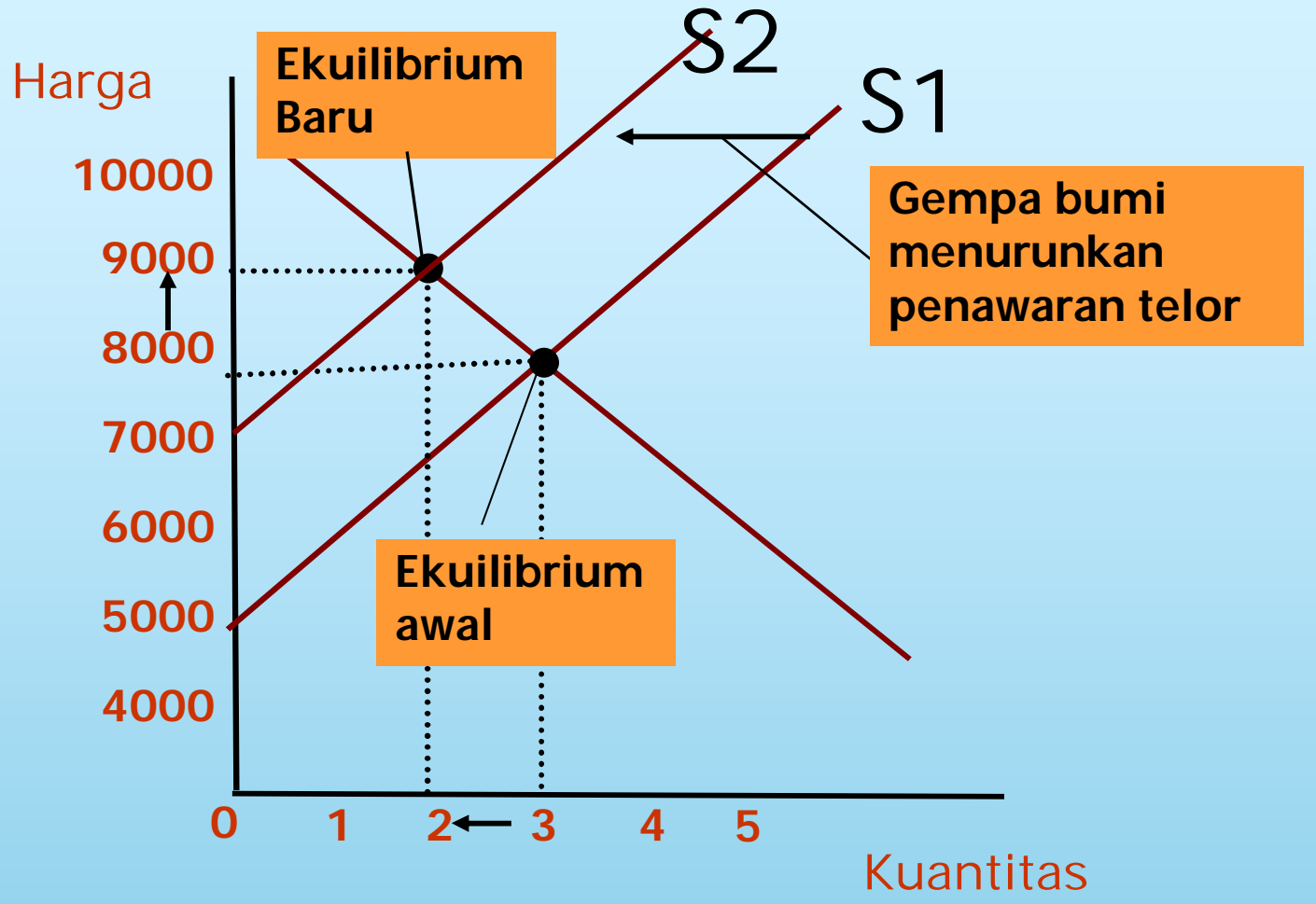

Gempa bumi menurunkan jumlah peternak. Menurunkan Q penawaran dengan menggeser kurva ke kiri. Kurva permintaan tetap karena gempabumi tidak mempengaruhi konsumen telur secara langsung

Gempa bumi menurunkan quantitas telor dan menaikkan harga telor

Latihan 1

Perhatikan pasar mobil minivans. Tunjukkan apakah permintaan naik atau turun? Kemudian tujukkan pengaruhnya terhadap harga dan kuantitas minivans :

a. Masyarakat enggan memiliki anak
b. Pemogokan karyawan pabrik baja menaikkan harga baja
c. Harga mobil sedan turun
d. Amerika menyerang Iran
e. Hari menjelang lebaran
f. Lesunya perekonomian menurunkan kekayaan masyarakat

Latihan 2

Andaikan tahun 2005 program KB gagal dan banyak remaja mengalami kecelakaan sehingga angka kelahiran bayi sangat tinggi. Bagaimana ledakan bayi ini mempengaruhi jasa baby siter ditahun 2010 dan 2020?

[redacted]

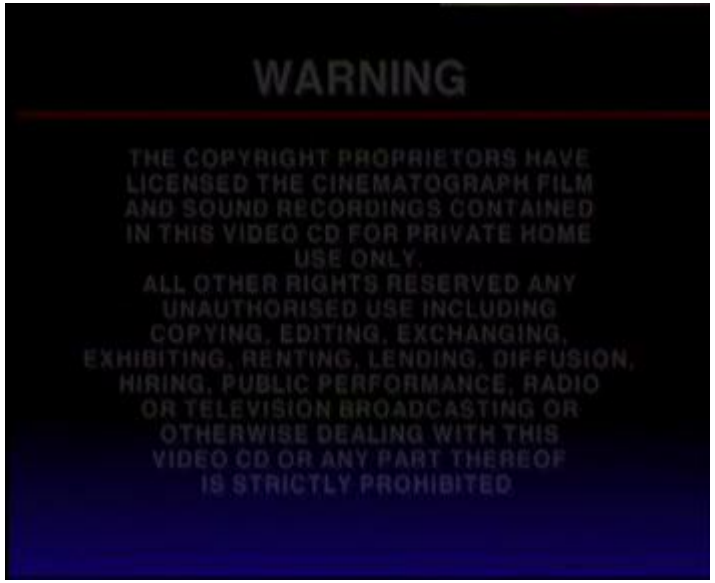
WARNING
THE COPYRIGHT PROPRIETORS HAVE
LICENSED THE CINEMATOGRAPH FILM
AND SOUND RECORDINGS CONTAINED
IN THIS VIDEO CD FOR PRIVATE HOME
USE ONLY.
ALL OTHER RIGHTS RESERVED ANY
UNAUTHORISED USE INCLUDING
COPYING, EDITING, EXCHANGING,
EXHIBITING, RENTING, LENDING, DIFFUSION,
HIRING, PUBLIC PERFORMANCE, RADIO
OR TELEVISION BROADCASTING OR
OTHERWISE DEALING WITH THIS
VIDEO CD OR ANY PART THEREOF
IS STRICTLY PROHIBITED